تمرین های گروه نقطه ای 4

۱- گروه نقطه ای هر یک از مولکول های زیر را تعیین کنید.

No.	Molecule	Point Group	No.	Molecule	Point Group
۱	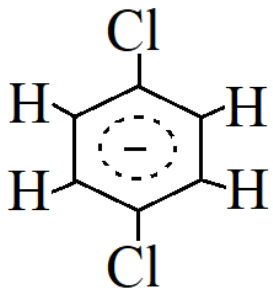		۲	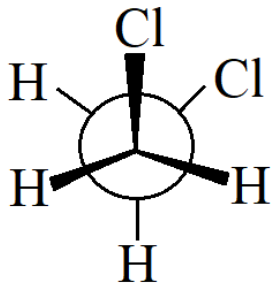	
۳	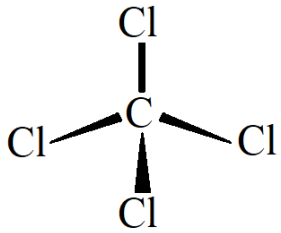		۴	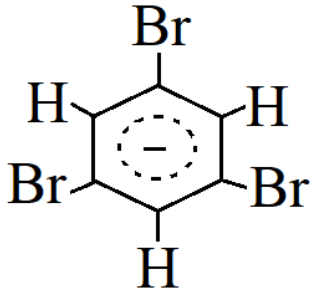	
۵	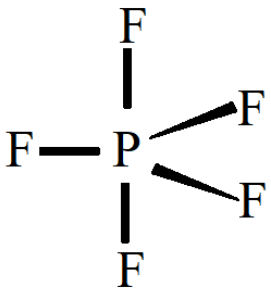		۶	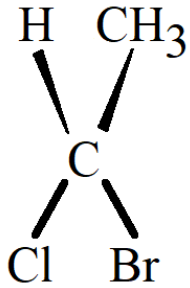	

۷	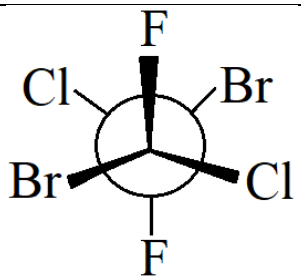		۸	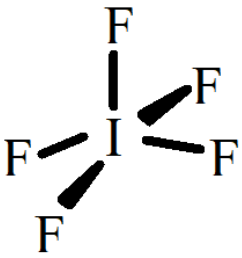	
۹	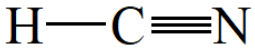		۱۰	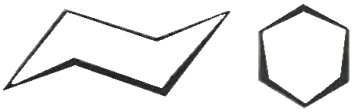	
۱۱	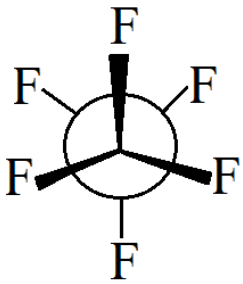		۱۲	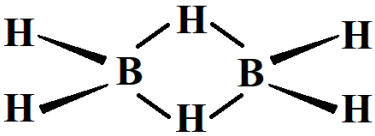	
۱۳	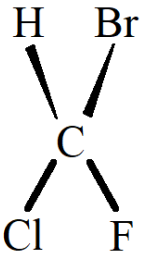		۱۴	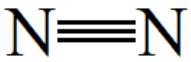	
۱۵	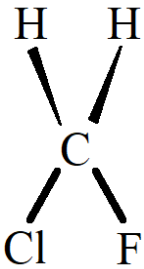		۱۶	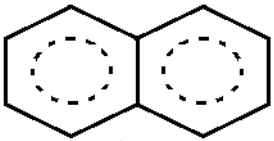	

۱۷	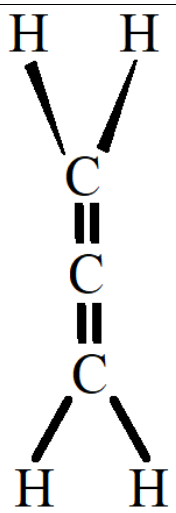		۱۸	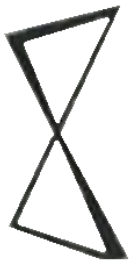 (مثلثها بر هم عمودند)	
۱۹	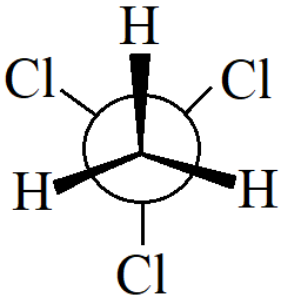		۲۰	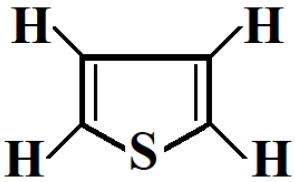	